地理学概論 2013/10/29

山田周二

水害と平野の地形

①

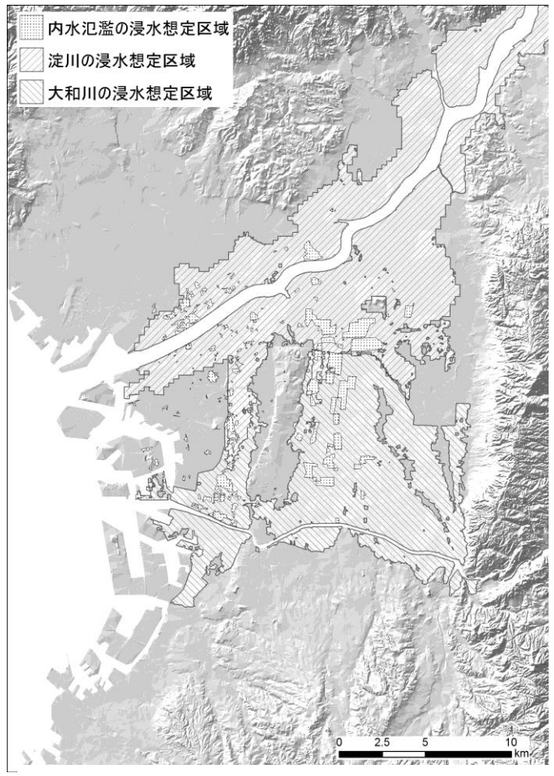

図 1 大和川，淀川，内水氾濫による浸水想定範囲

内水氾濫による浸水と大和川・淀川の氾濫による浸水の違いは何か？

（　　）

②

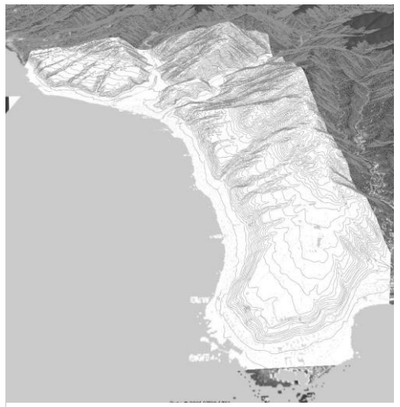

図 2 海岸段丘の鳥瞰図

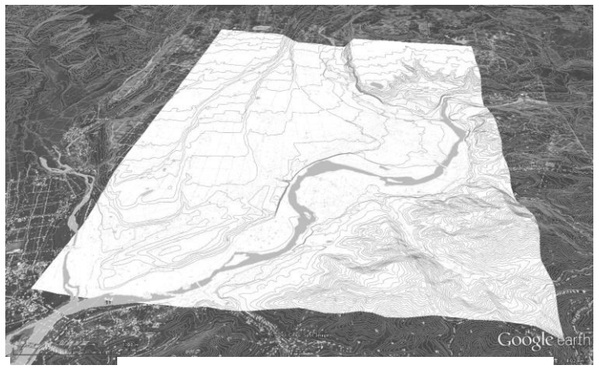

図 3 河岸段丘の鳥瞰図

段丘はどうして段になっているのか？

（　　）

③

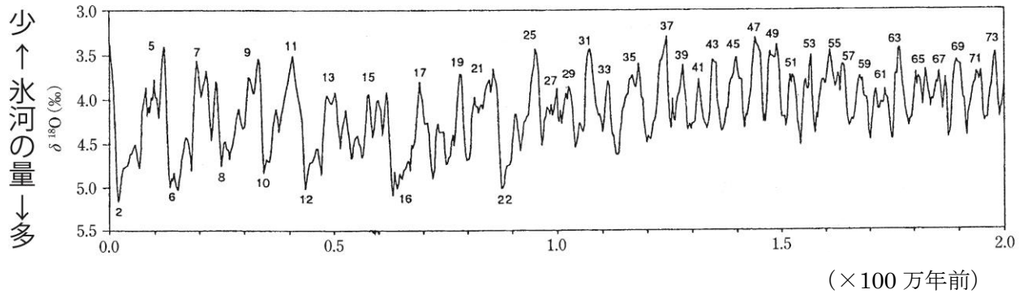

図 4 第四紀の氷河変動

氷期と間氷期は何年周期で繰り返されているか？

（　　）

④

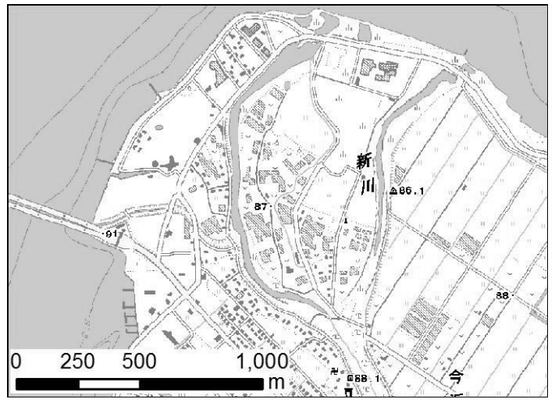

図 5 河川の下流で典型的にみられる地形

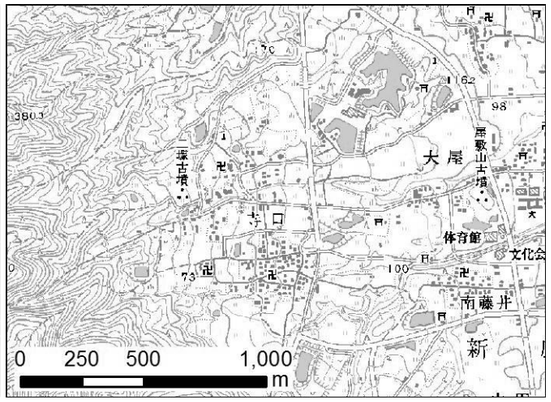

図 6 河川の上流で典型的にみられる地形

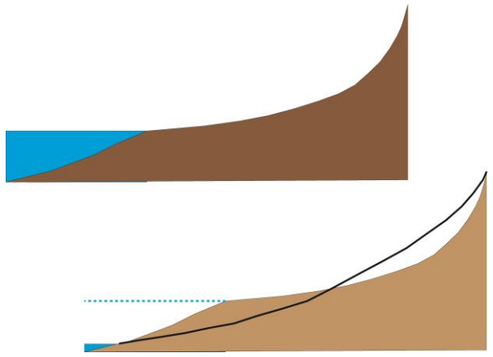

図 7 河岸段丘の形成過程

図 5，図 6 のような河川の上流と下流にみられる地形はそれぞれ何か？

（　　）

⑤

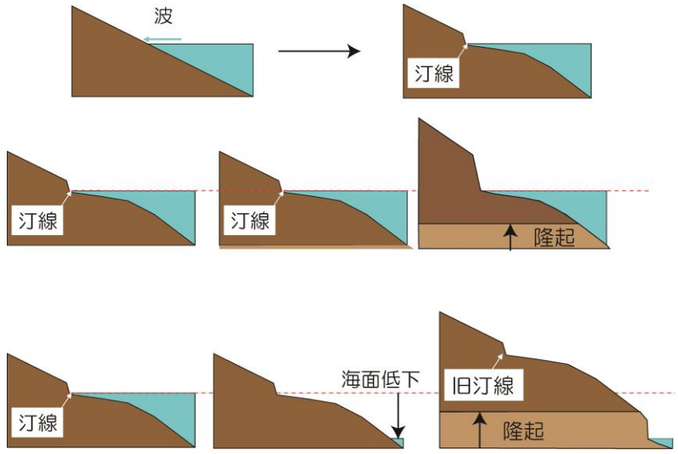

図 8　海岸段丘の形成過程

上町台地は何年前に平坦になったか？

（　　）