氏名（　　）

地理学概論 2016/10/11・12/6 配布

10/11・12/6 の宿題

①：Google Earth で三角州を探して，Google Earth の画像を印刷して下と裏の□に貼り付け，流路の形態を下下と裏の□にスケッチする．三角州は，日本で１つ，日本以外で１つ，それぞれ探すこと．スケッチには，おおよその縮尺を示すこと．

②：典型的な三角州が発達している地域と，そうではない地域があるのはどうしてか？を考えて，右の□に記述する．

③：Google Earth で大阪駅周辺の地形を観察して，大阪駅周辺の地形は何であるか？を考えて，その理由とともに，裏の□に記述する．

日本の三角州のスケッチ

km

日本の三角州の
Google Earth の画像

・典型的な三角州が発達している地域と，そうではない地域があるのはどうしてか？

日本国外の三角州のスケッチ

km

日本国外の三角州の
Google Earth の画像

・大阪駅周辺の地形は何であるか？